OPCIÓN I

EJERCICIO1º: SISTEMA AXONOMÉTRICO.

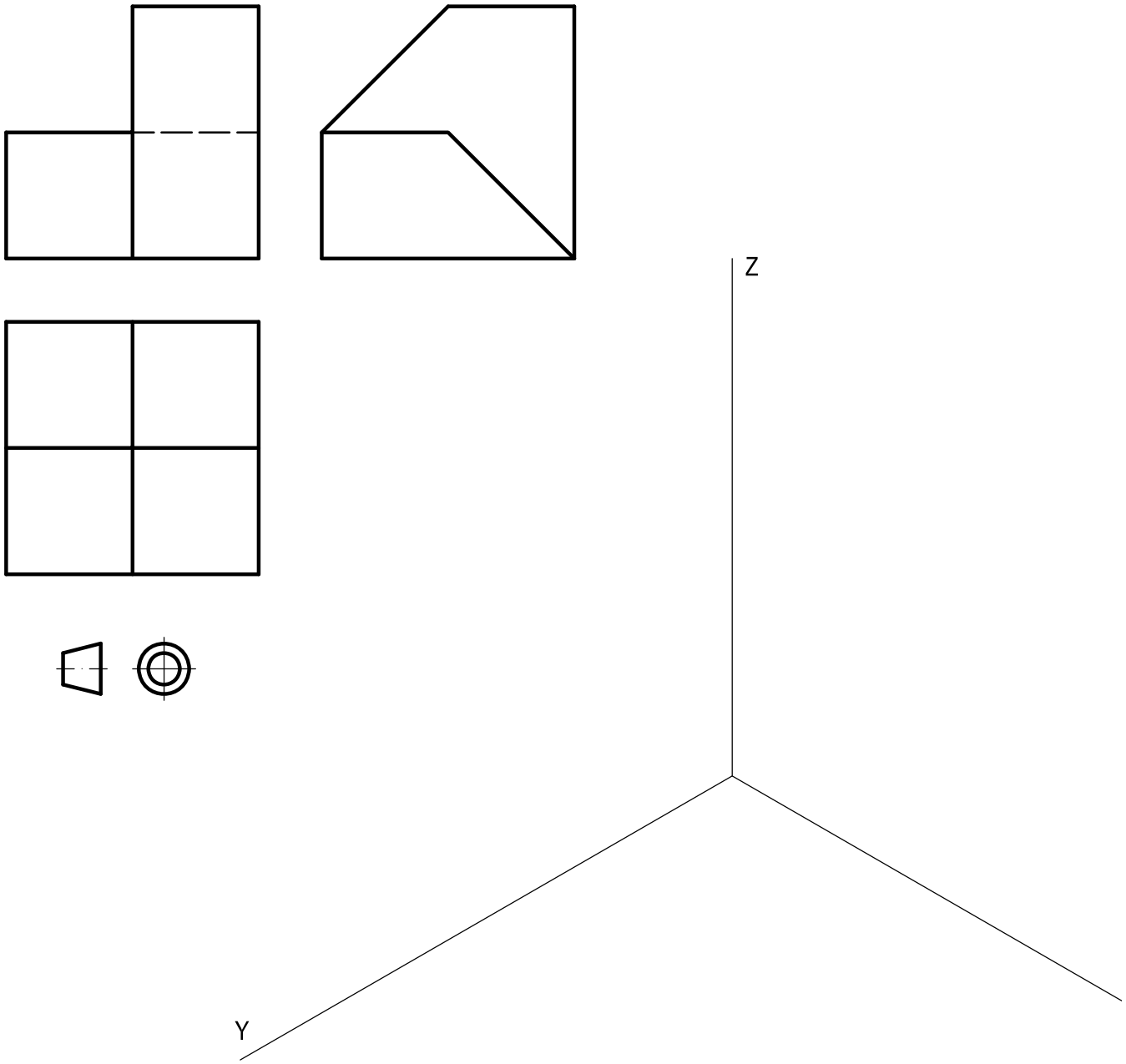

Dados el alzado, planta y perfil izquierdo de una pieza a escala 2:3, según el método de representación del primer die proyección, se pide:

Dibujar su proyección isométrica, según los ejes dados, a escala 3:2.

Volumen anterior	1,0 puntos
Volumen posterior	1,0 puntos
Aplicación escala	0,5 puntos
Aplicación coeficiente	0,5 puntos
Puntuación máxima	**3,0 puntos**